Series numéricas

Nombre: _____ Fecha: _____

Completa la siguiente serie numérica para averiguar qué cantidad de cada ingrediente necesita la bruja para sus pociones.

12	16	20	24	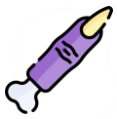	32
					36
60	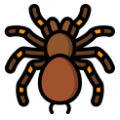	52	48	44	40
64					
68	72	76	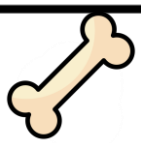	84	88
					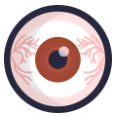
116	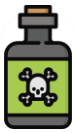	108	104	100	96

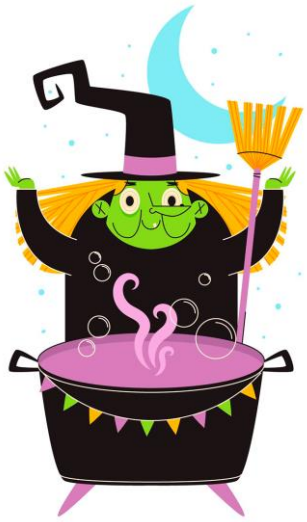

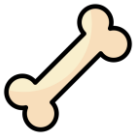 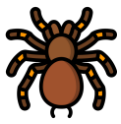 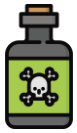 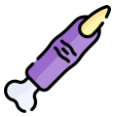 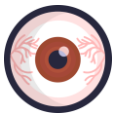

Imágenes de freepik

María Olivares Ciudad Real

www.RECURSOSEP.com

CC BY NC ND

Series numéricas

Nombre: _____ Fecha: _____

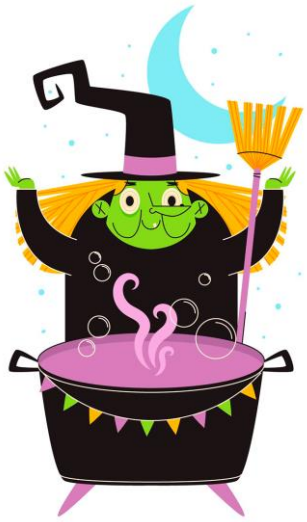

Completa la siguiente serie numérica para averiguar qué cantidad de cada ingrediente necesita la bruja para sus pociones.

13		27	34	41	48
					55
97	90	83	76		62
104					
	118	125	132	139	146
195	188		174	167	160

Imágenes de freepik

María Olivares Ciudad Real

www.RECURSOSEP.com

CC BY NC ND

Series numéricas

Nombre: _____ Fecha: _____

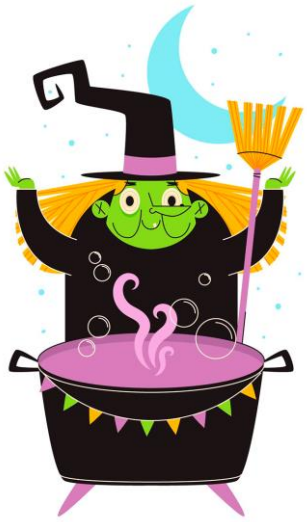

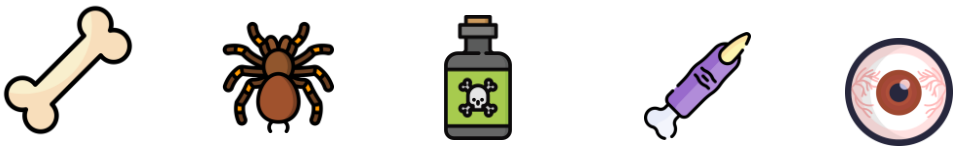

Completa la siguiente serie numérica para averiguar qué cantidad de cada ingrediente necesita la bruja para sus pociones.

21	32		54	65	76
					87
153	142	131	120		98
175	186	197	208	219	
					241
	296	285	274	263	252

CC BY NC ND