¿Quién tiene más dinero?

Nombre: _____ Fecha: _____

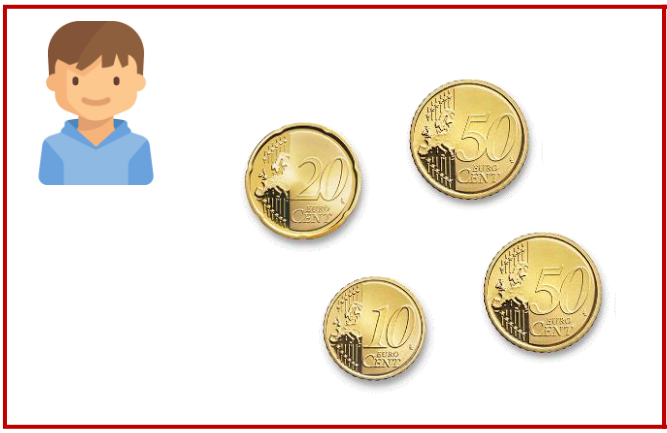

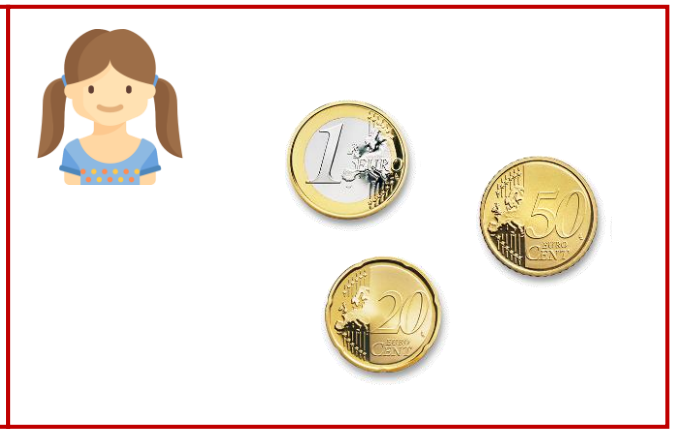

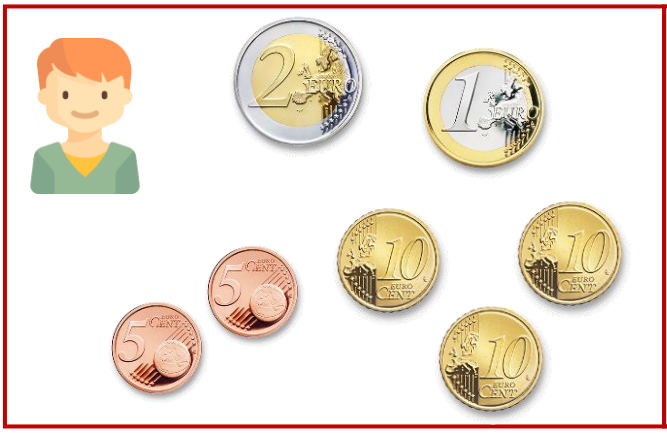

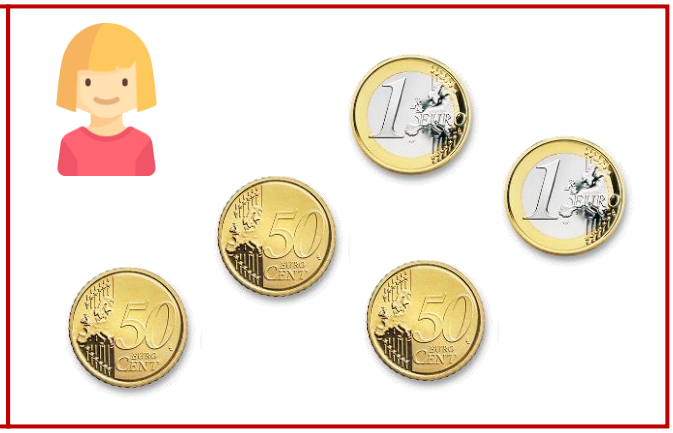

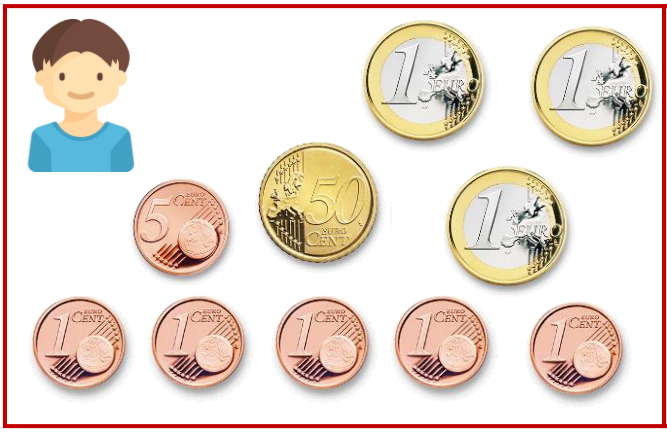

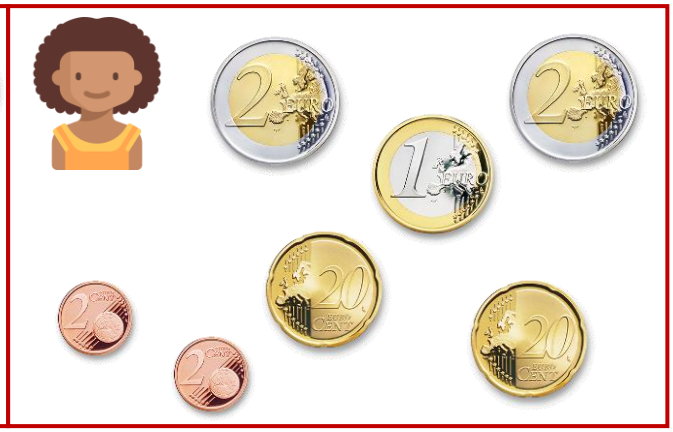

Observa el dinero que tienen ahorrado en sus huchas los siguientes niños, cuenta y señala cuál de los dos tiene más dinero ahorrado.

Iconos e imágenes de flaticon freepik

María Olivares

www.RECURSOSEP.com

CC BY NC ND

¿Quién tiene más dinero?

Nombre: _____ Fecha: _____

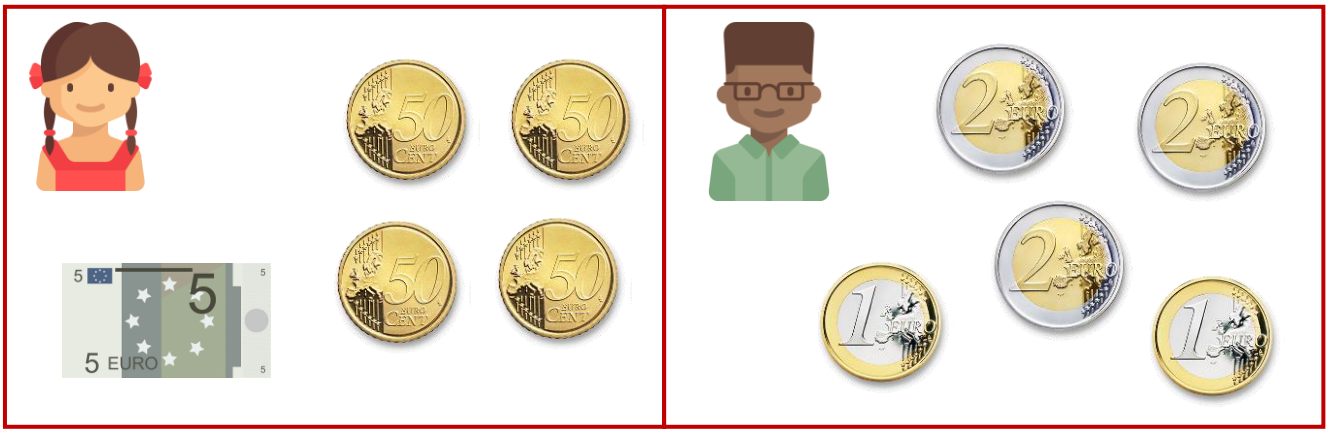

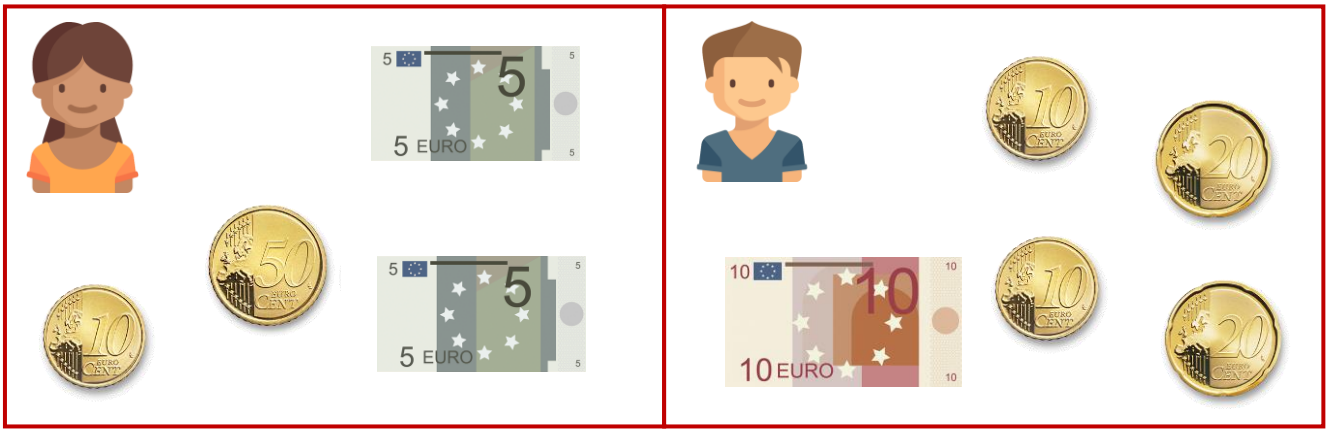

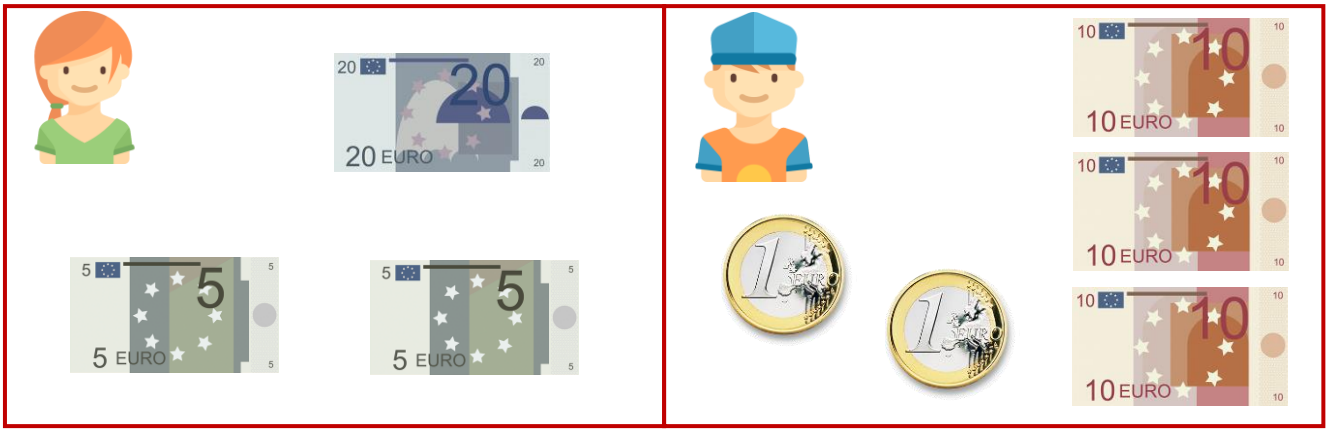

Observa el dinero que tienen ahorrado en sus huchas los siguientes niños, cuenta y señala cuál de los dos tiene más dinero ahorrado.

Iconos e imágenes de flaticon freepik

María Olivares

www.RECURSOSEP.com

CC BY NC ND