CÁLCULO MENTAL

Nombre y apellidos: .....

Curso: ..... Fecha: .....

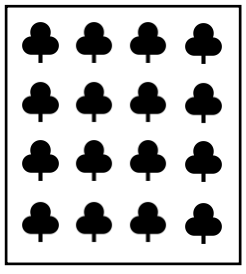

¿Cuántos hay?

4 x 4 = 16

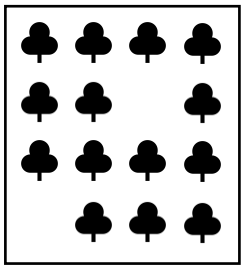

¿Cuántos hay?

(4 x 4) - 2 = 14

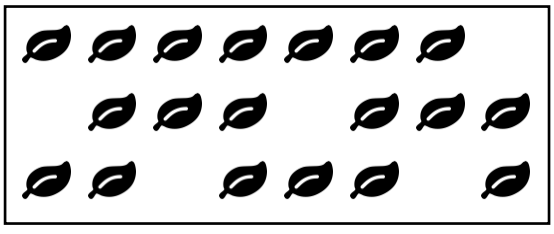

¿Cuántos hay?

(__ x __) - __ =__

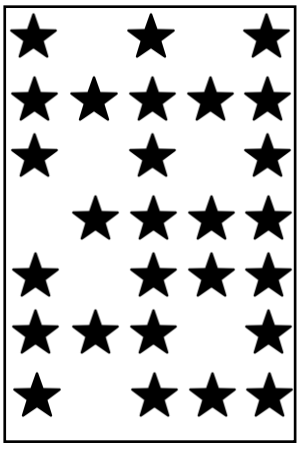

¿Cuántos hay?

(__ x __) - __ =__

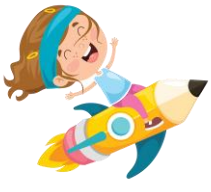

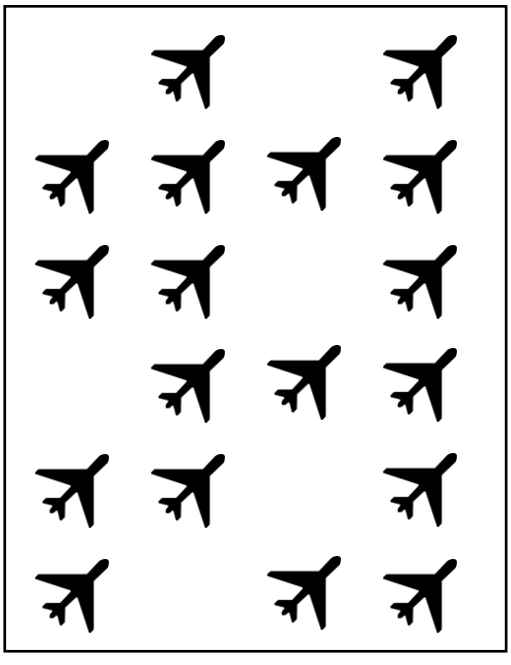

¿Cuántos hay?

(__ x __) - __ =__

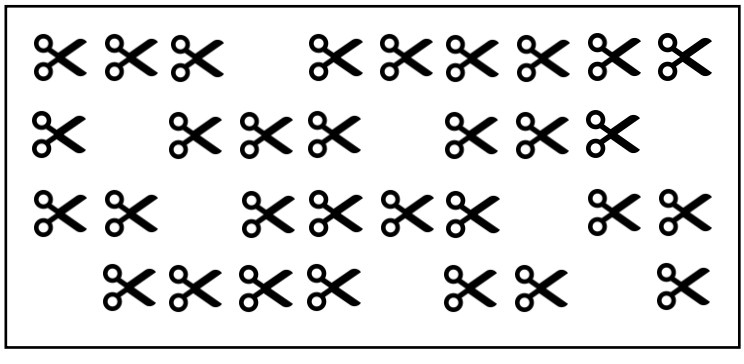

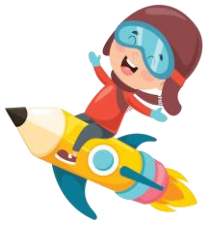

¿Cuántos hay?

(__ x __) - __ =__

AUTORA: María Olivares

CÁLCULO MENTAL

Nombre y apellidos: .....

Curso: ..... Fecha: .....

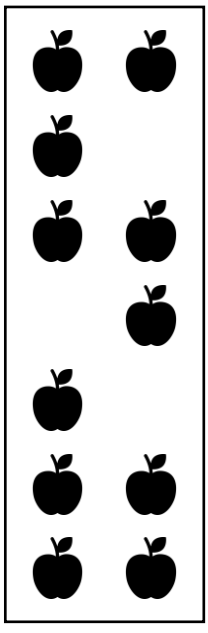

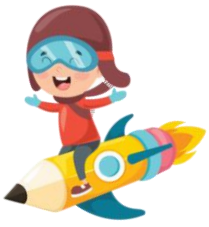

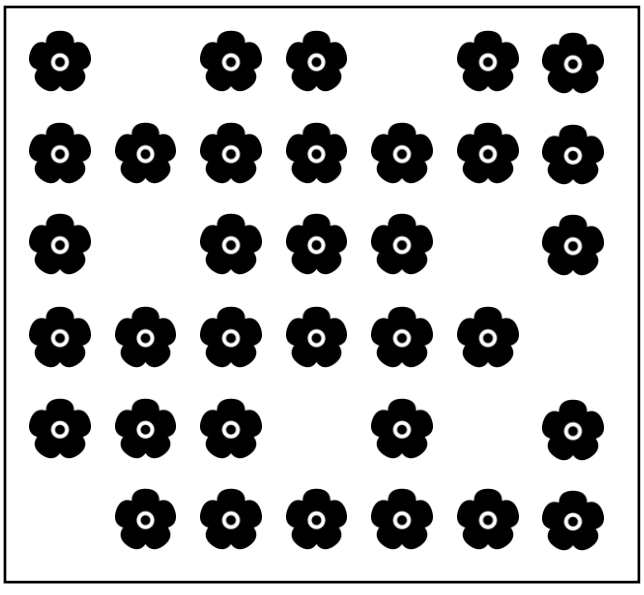

¿Cuántos hay?

(__ x __) - __ =__

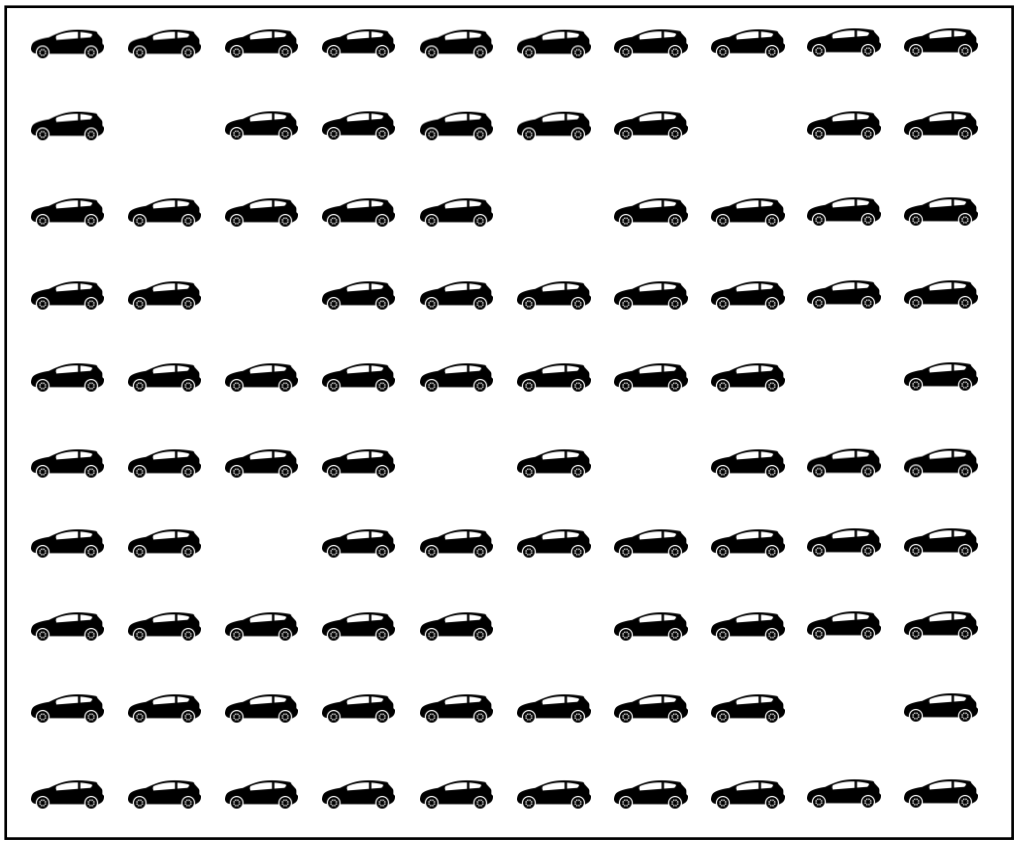

¿Cuántos hay?

(__ x __) - __ =__

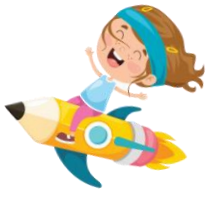

¿Cuántos hay?

(__ x __) - __ =__

CC BY NC SA

AUTORA: María Olivares