# RETOS MATEMÁTICOS

Nombre y apellidos: .....

Curso: ..... Fecha: .....

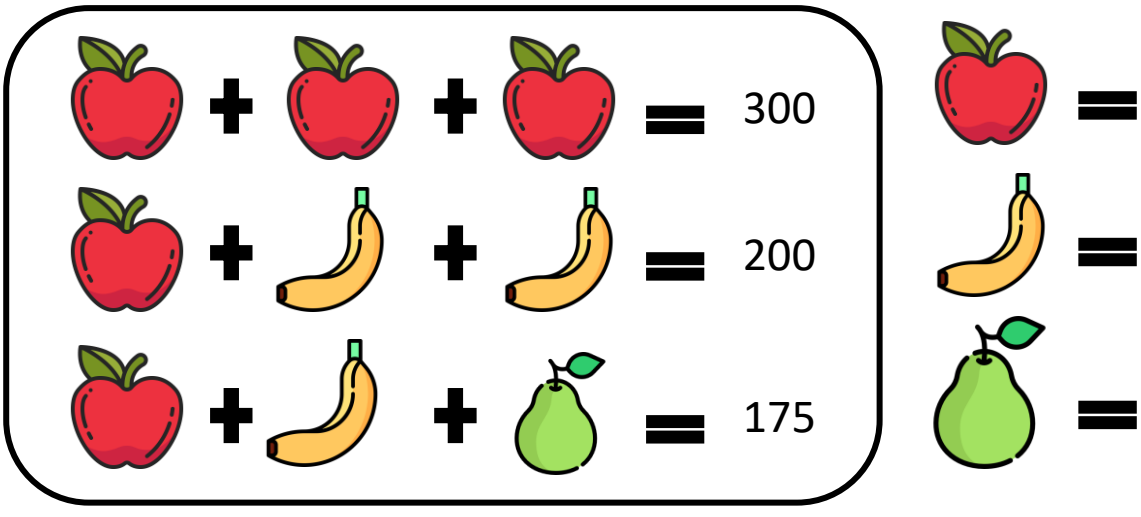

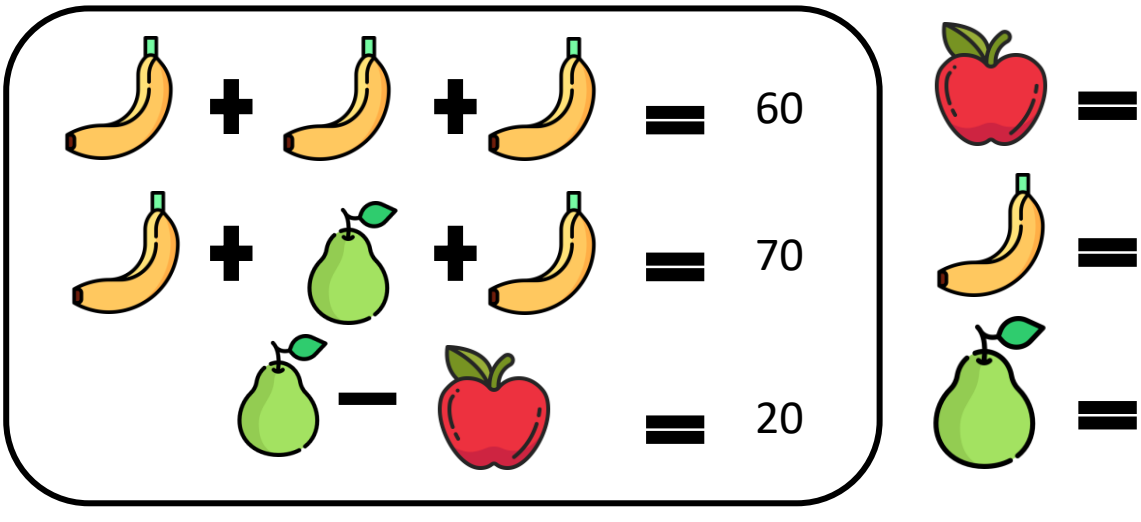

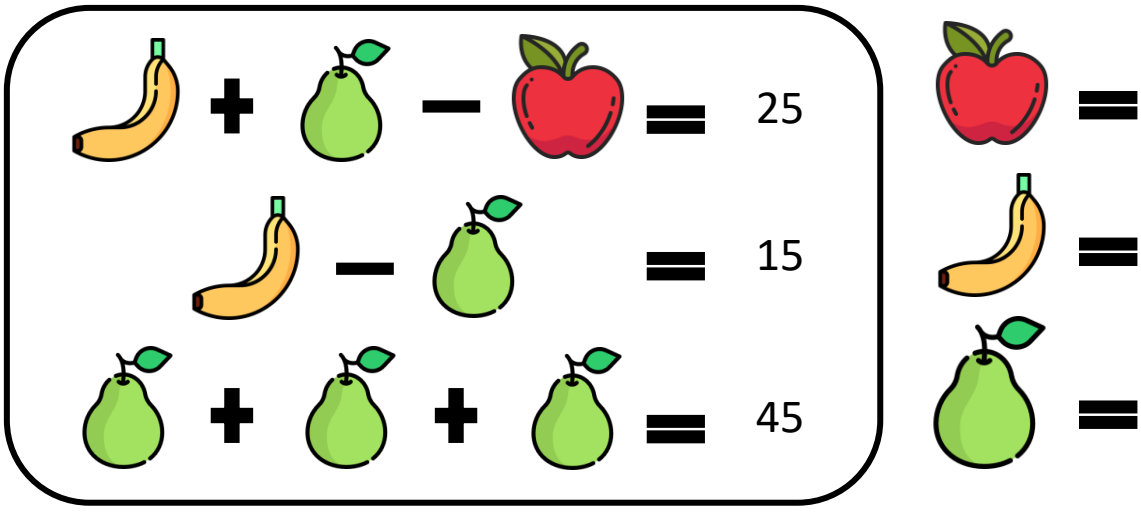

Resuelve:

CC BY NC SA



AUTORA: María Olivares